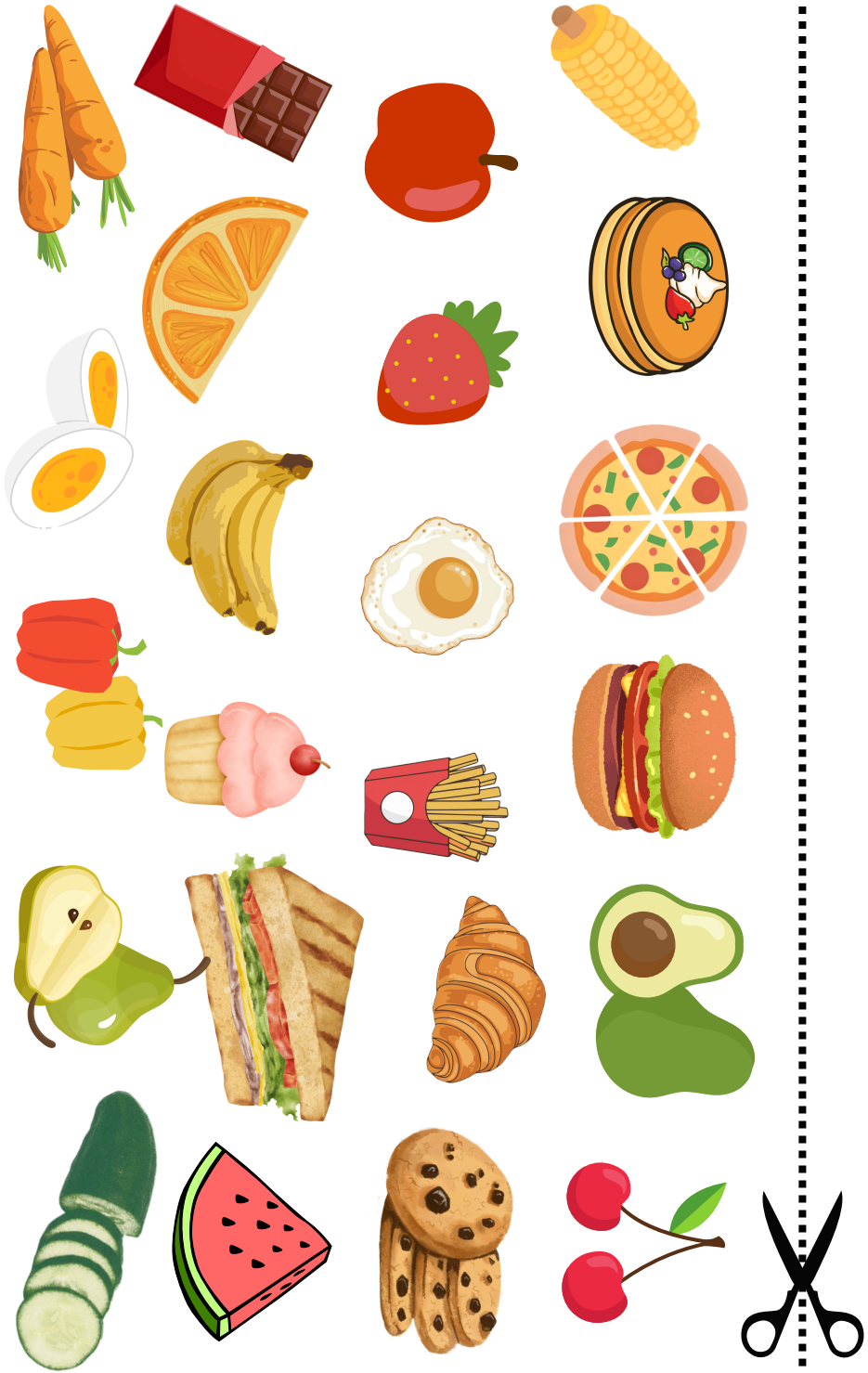

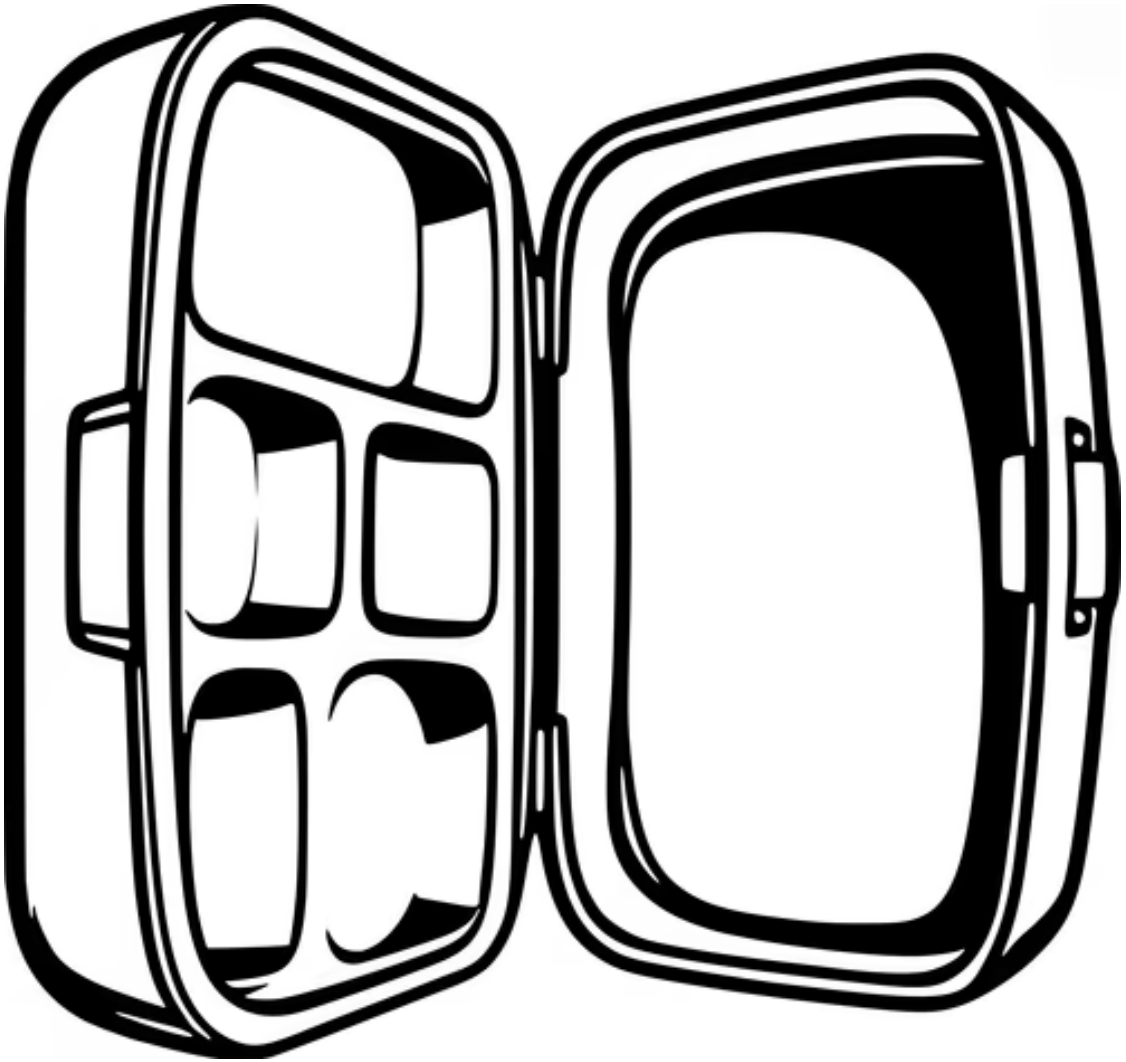

Ką įsidėtum į užkandžių dėžutę?

CUKRAUS TYRIMAS

PREKĖS PAVADINIMAS	CUKRAUS KIEKIS (100 G PRODUKTO)	CUKRAUS KIEKIS VISAME PRODUKTE

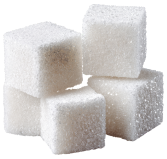

1 kubelis cukraus = 5 g

Pavaizduok prekę cukraus kubeliais!

Prekės pavadinimas

Prekės pavadinimas

Prekės pavadinimas

Prekės pavadinimas

Prekės pavadinimas

Prekės pavadinimas

PREKĖS PAVADINIMAS	CUKRAUS KIEKIS
	Daug cukraus
	Mažai cukraus
	Pridėtinis cukrus
	Be pridėtinio cukraus

Kiek pasirinktuose produktuose yra cukraus?

produktas

produktas

Grupės spėjimas -

Cukraus kiekis -